1.

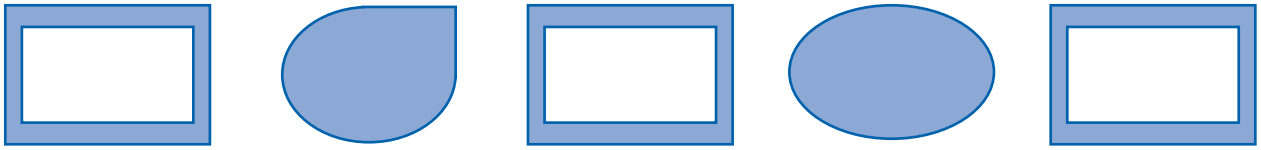

Tacha las figuras que son congruentes.

2.

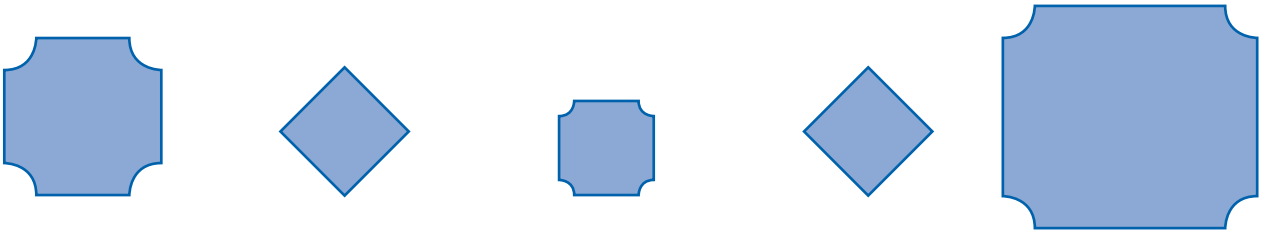

Marca las figuras que son semejantes.

3.

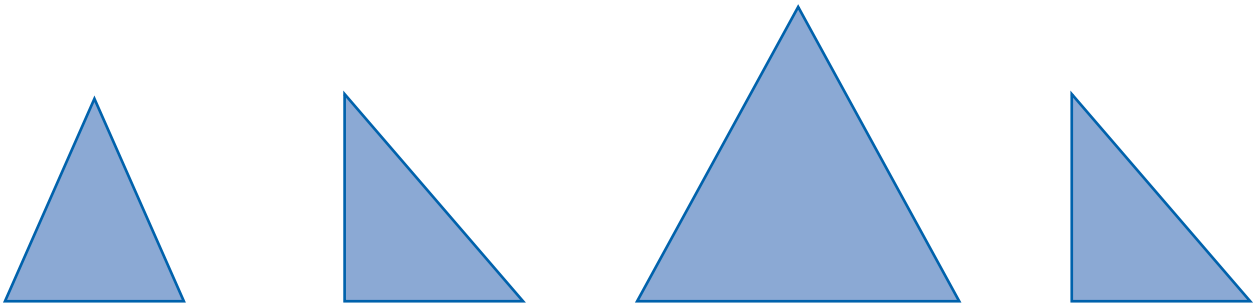

Encierra los triángulos que son semejantes.

4.

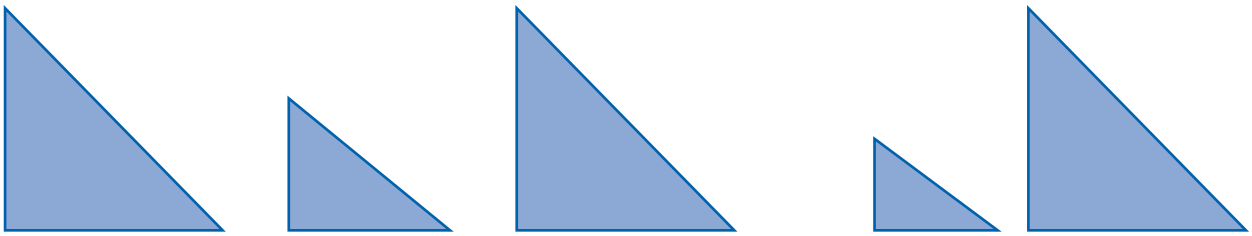

Identifica los triángulos que son congruentes.

5.

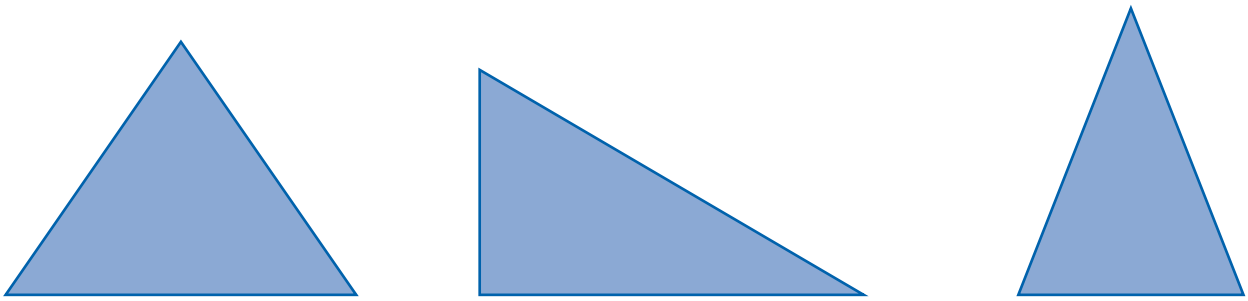

Identifica y **clasifica** los ángulos en cada triángulo.