1.

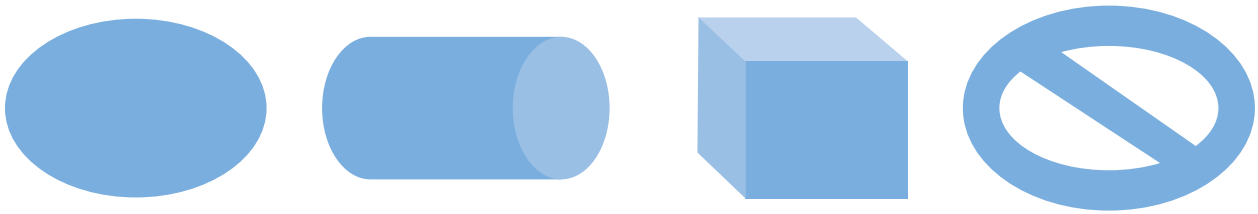

Encierra las figuras formadas por líneas curvas.

2.

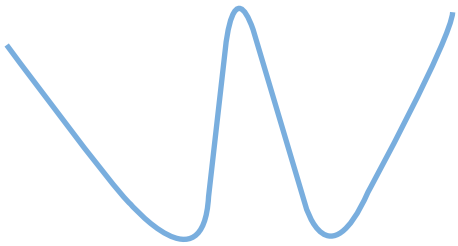

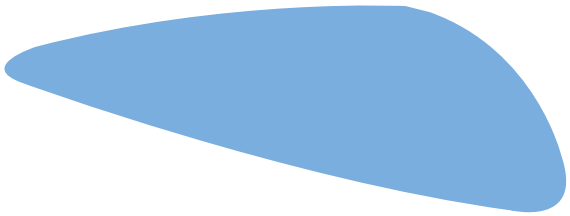

Clasifica las siguientes líneas curvas en abiertas y cerradas.

- Es una curva _____.
- Es una curva _____.

3.

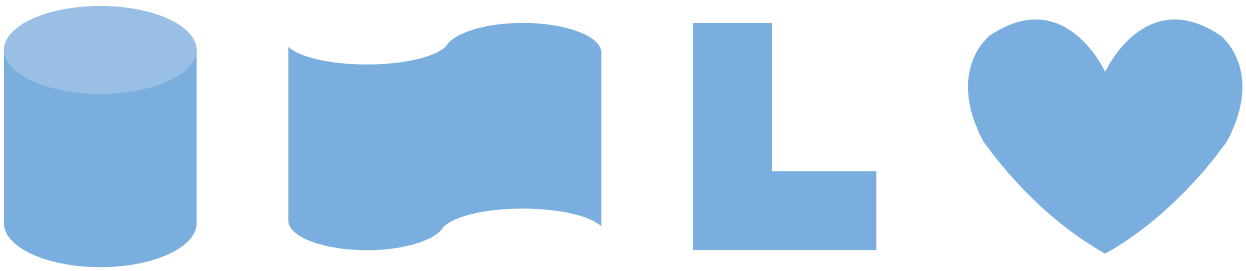

Identifica los cuerpos formados por líneas curvas.

4.

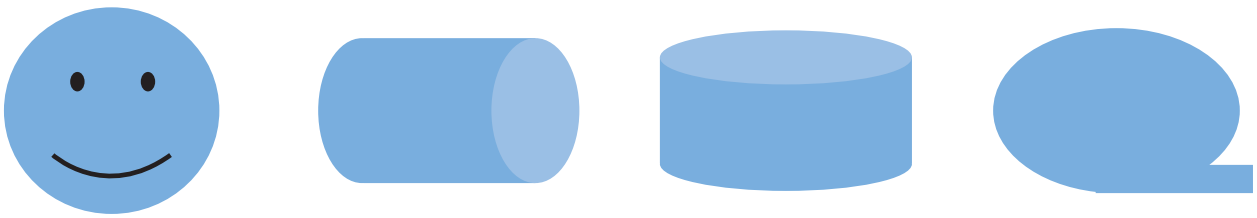

Encierra el círculo en los siguientes cuerpos y figuras.

5.

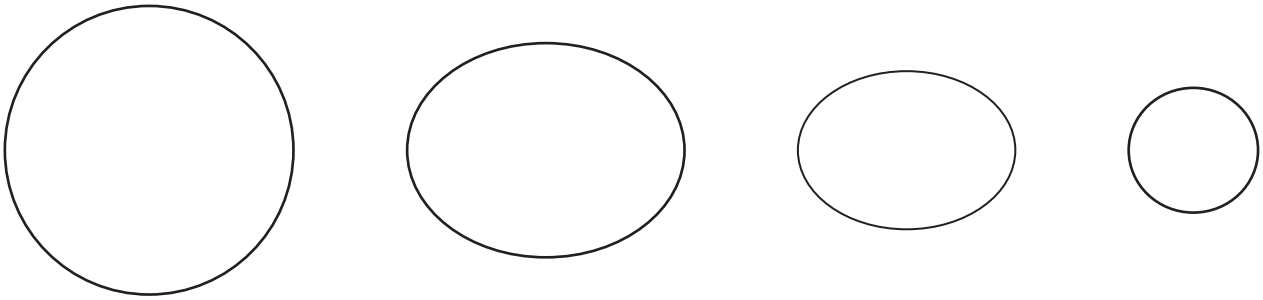

Colorea de verde el sector interior y **bordea** el contorno de amarillo en los círculos siguientes.

Sugerencias para el profesor

Item 1. S
Item 2. M